# MATEMÁTICAS

safecreative
2004103619495
INFO ABOUT RIGHTS

## LAS LÍNEAS

1. Después de ver el vídeo, lee la tabla y recorta y pega las imágenes en la casilla correspondiente:

| LÍNEAS CURVAS | |
|---|---|
| Abiertas 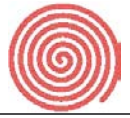 | Cerradas 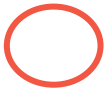 |
| | |

Estrella A. Redondo Arjones

safecreative
2004103619495
INFO ABOUT RIGHTS

| LÍNEAS RECTAS | | |
|---|---|---|
| Horizontal | Vertical | Oblicua |
| | | |

Estrella A. Redondo Arjones

safecreative
2004103619495
INFO ABOUT RIGHTS

**2. Las líneas rectas, además de horizontales, verticales y oblicuas, ¿de qué otro tipo pueden ser? Completa el nombre con las vocales que faltan:**

| | LÍNEAS RECTAS | | |
|---|---|---|---|
| | Horizontal | Vertical | Oblicua |
| P_r_l_l_s | | | |
| P_rp_nd_c_l_r_s | | | |
| P_l_g_n_l_s | | | |

Estrella A. Redondo Arjones

safecreative
2004103619495
INFO ABOUT RIGHTS

## 3. Ahora relaciona con una flecha la imagen con el nombre del tipo de línea:

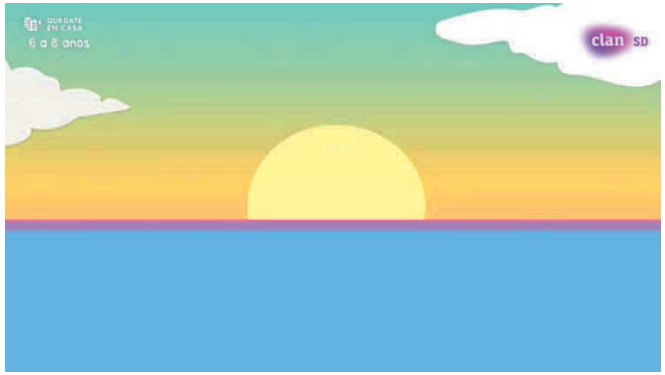


Horizontal

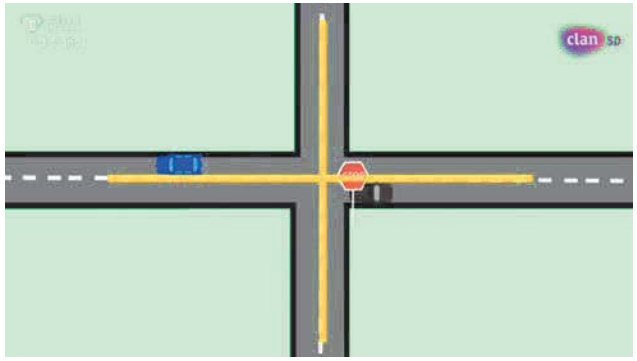


Vertical

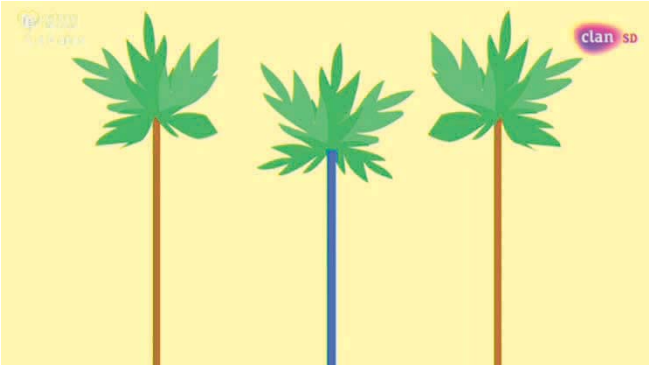


Perpendiculares

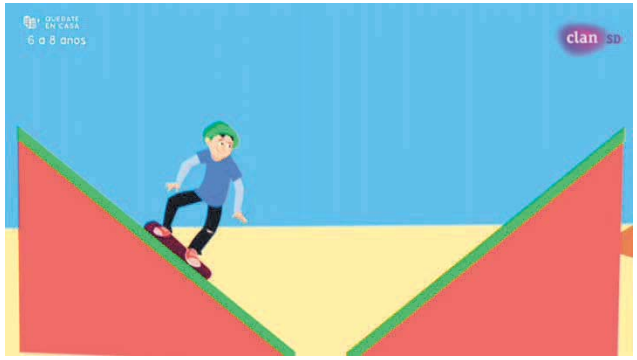


Oblicuas

Estrella A. Redondo Arjones

# PARA RECORTAR Y PEGAR - - - - - - - - - - -

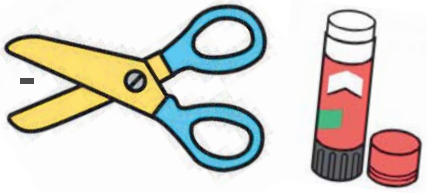

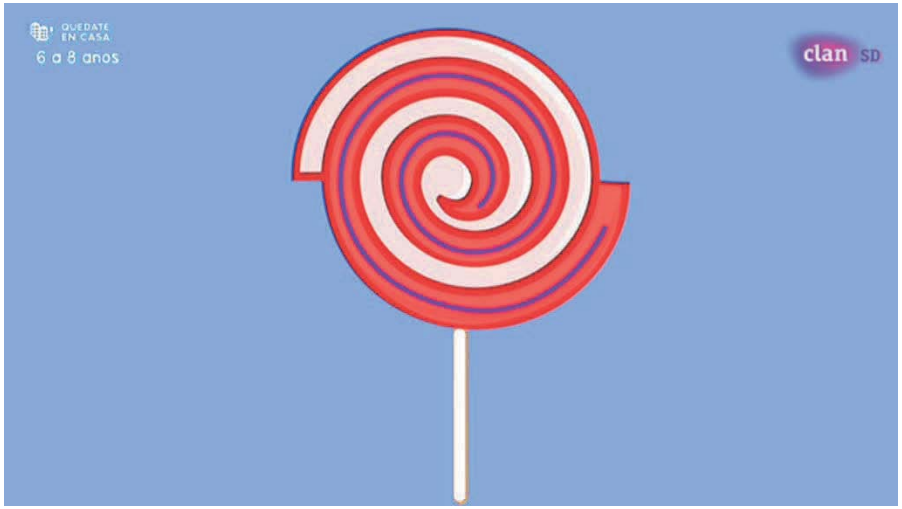

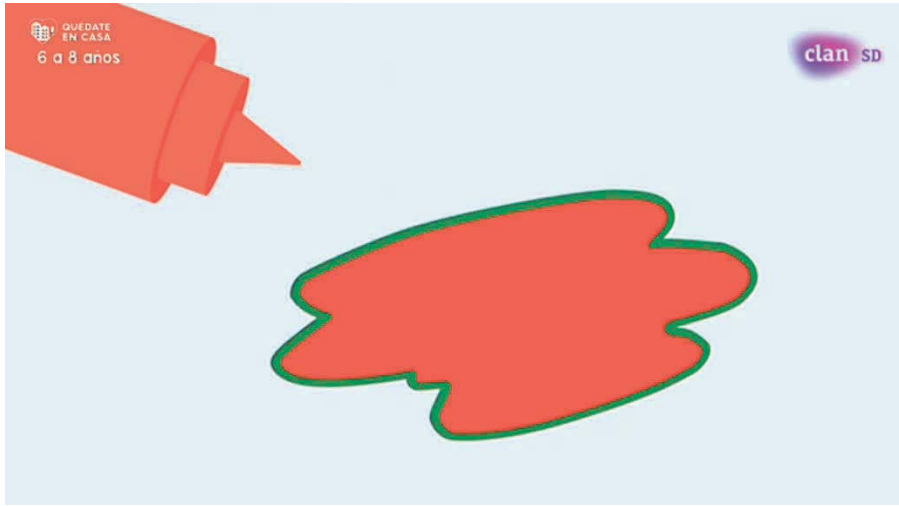

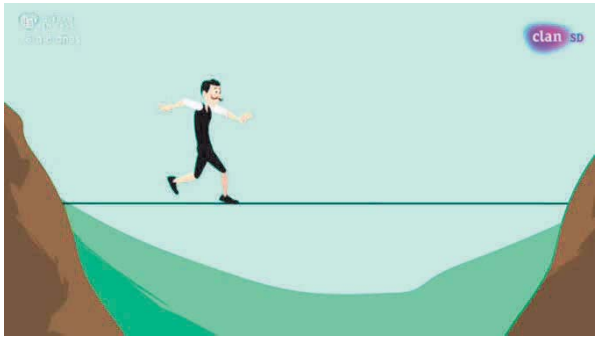

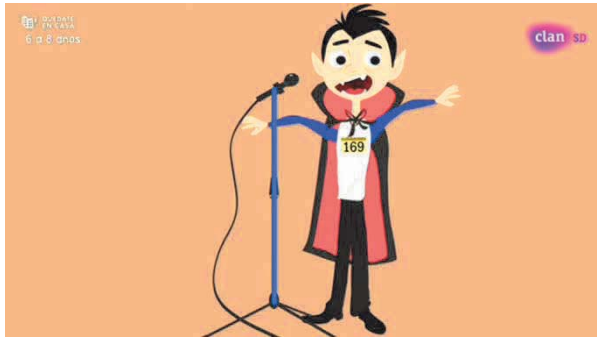

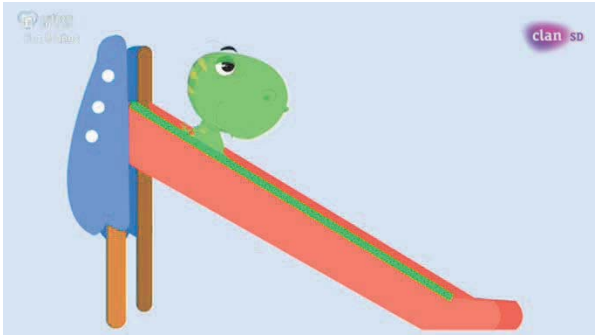

safecreative
2004103619495
INFO ABOUT RIGHTS